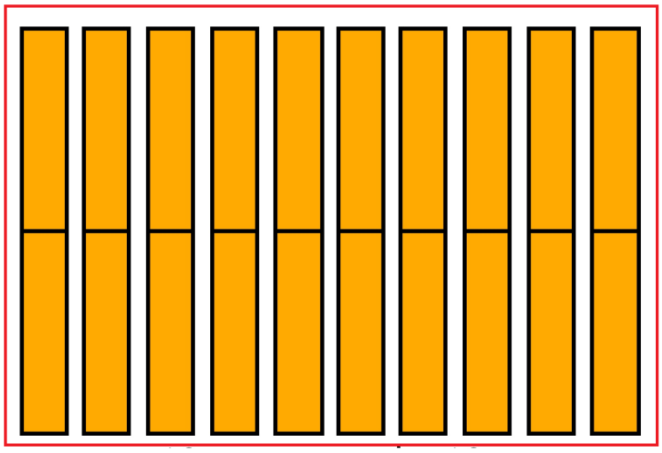

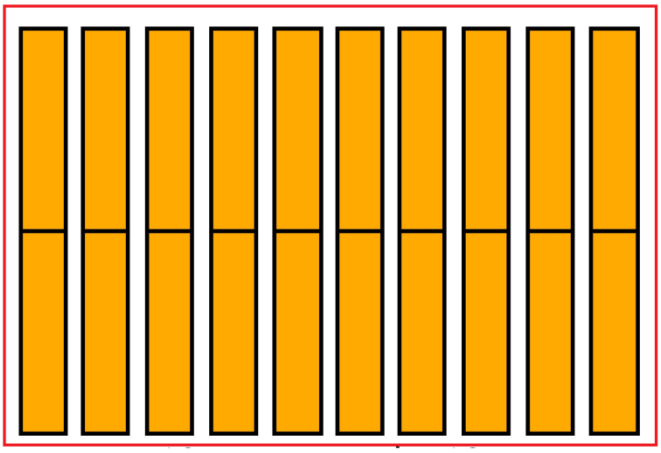

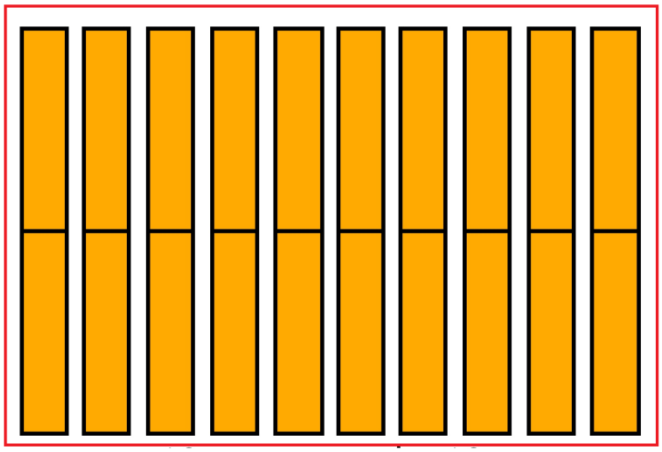

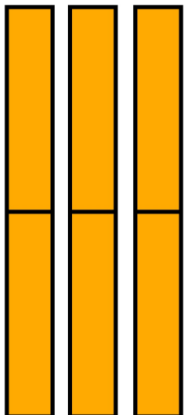

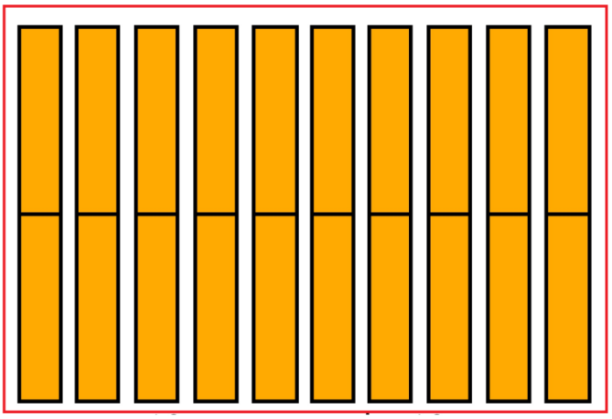

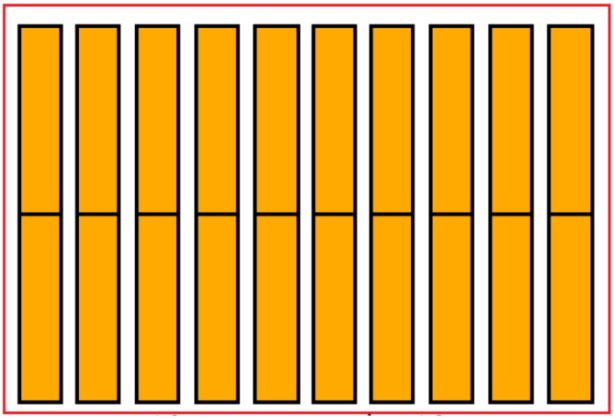

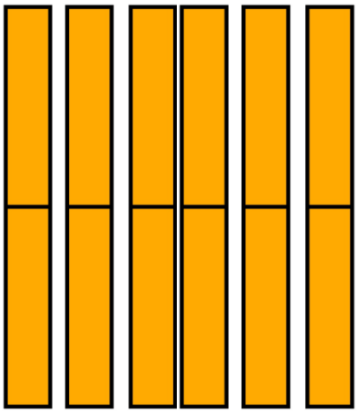

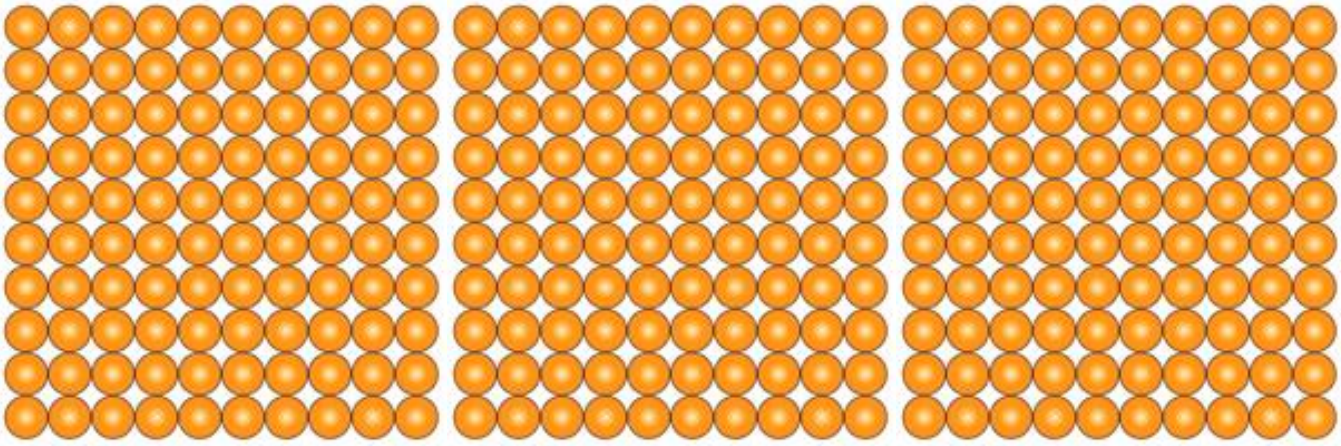

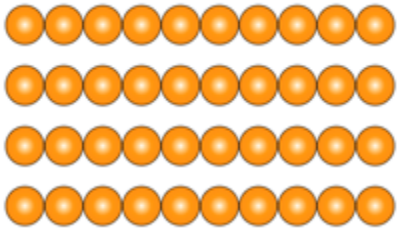

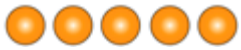

- Ecris le nombre dessiné :
- Ecris le nombre de dizaines :

- Place le nombre dans le tableau
- Entoure en bleu le chiffre des dizaines
- Entoure en vert le nombre de dizaines

c	d	u

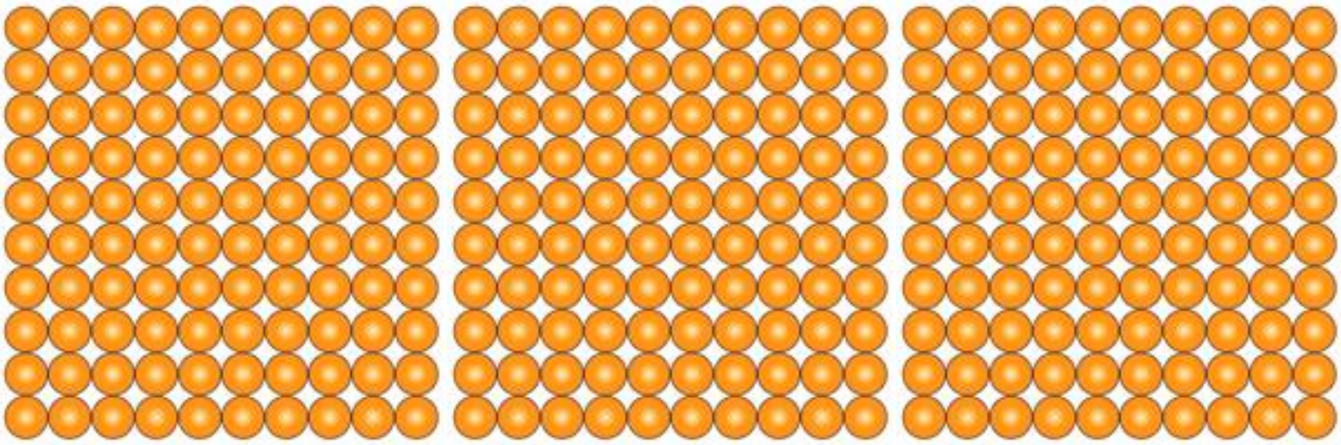

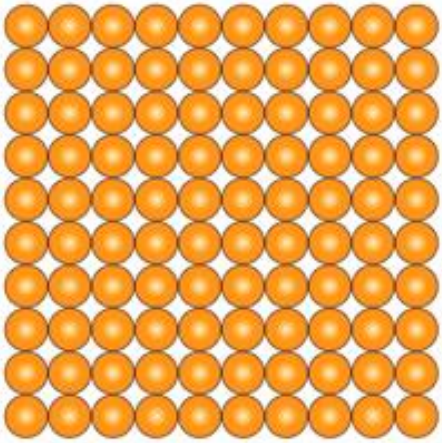

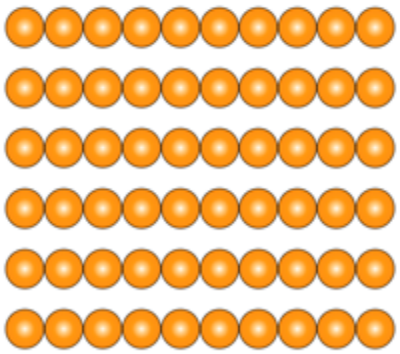

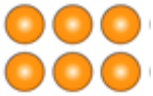

- Ecris le nombre dessiné :
- Ecris le nombre d'unités:

- Place les nombres dans le tableau
- Entoure en rouge le chiffre des unités
- Entoure en vert le nombre d'unités

c	d	u